15 量度活動

日期：_____

成績：_____

圈出最適合量度左圖物件長度的自訂單位。

1.

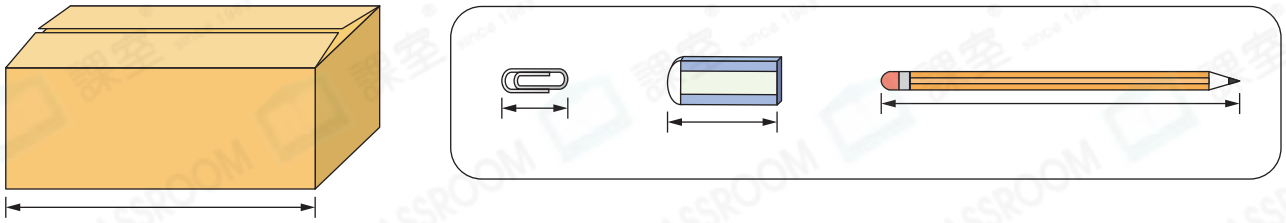

2.

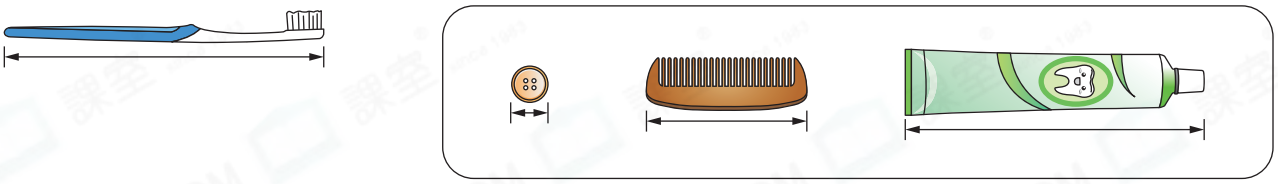

填一填，圈一圈。

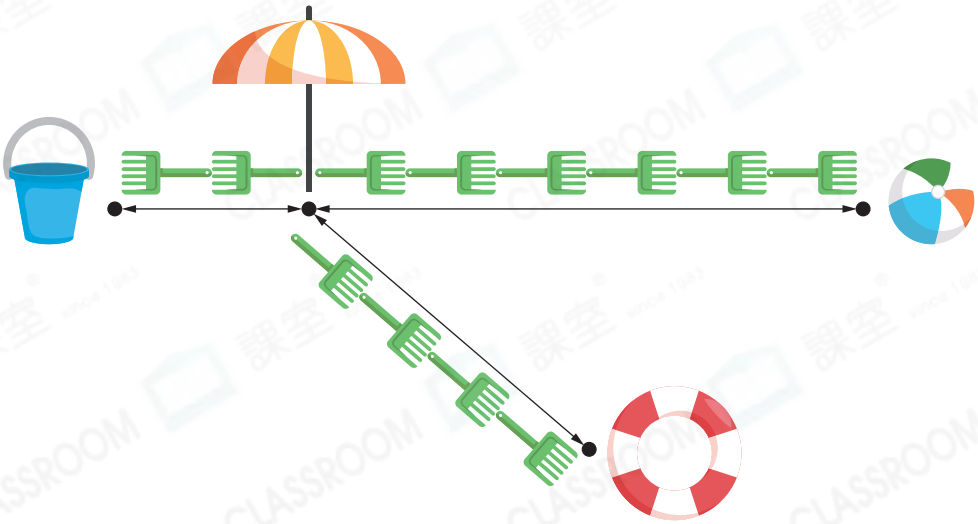

3. 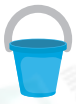 和 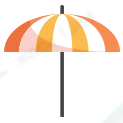 的距離約是_____把 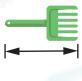 。

4. 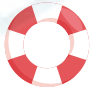 和 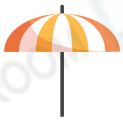 的距離約是_____把 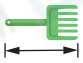 。

5. (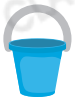 / 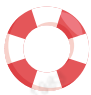 / 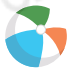) 距離 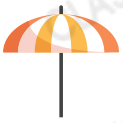 最遠。

All rights reserved CLASSROOM 課室 版權所有 翻印必究

6.

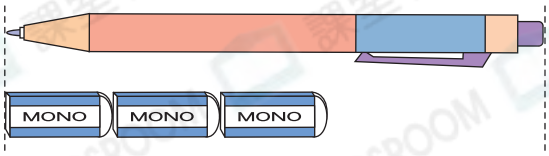

上圖中，原子筆的長度約是_____塊 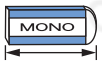

。

7. 下列哪一項最適合用來量度電視的高度？

○ A. 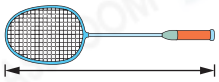

○ B. 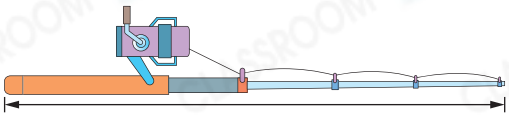

○ C. 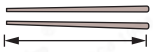

○ D. 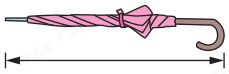

8.

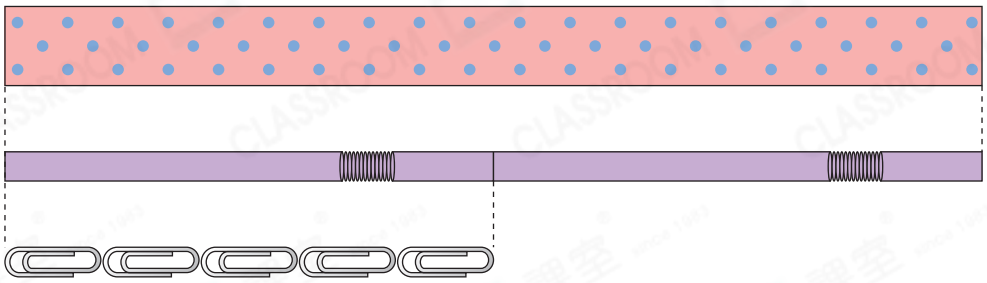

(a) 一枝飲管的長度約是_____個 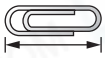
。

(b) 一條絲帶的長度約是_____個 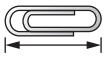
。

9.

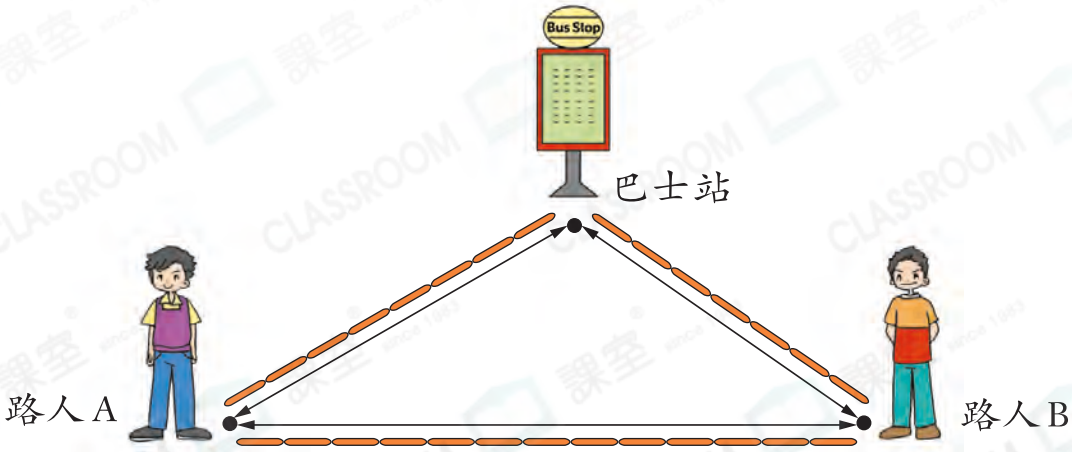

(a) 路人A和B相距_____個 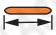
。

(b) 路人☆ A / B（☆圈出答案）與巴士站相距較遠。

All rights reserved CLASSROOM 課室 版權所有 翻印必究